metamorfose
Pedagoxía terapéutica

PROBLEMAS VISUALES

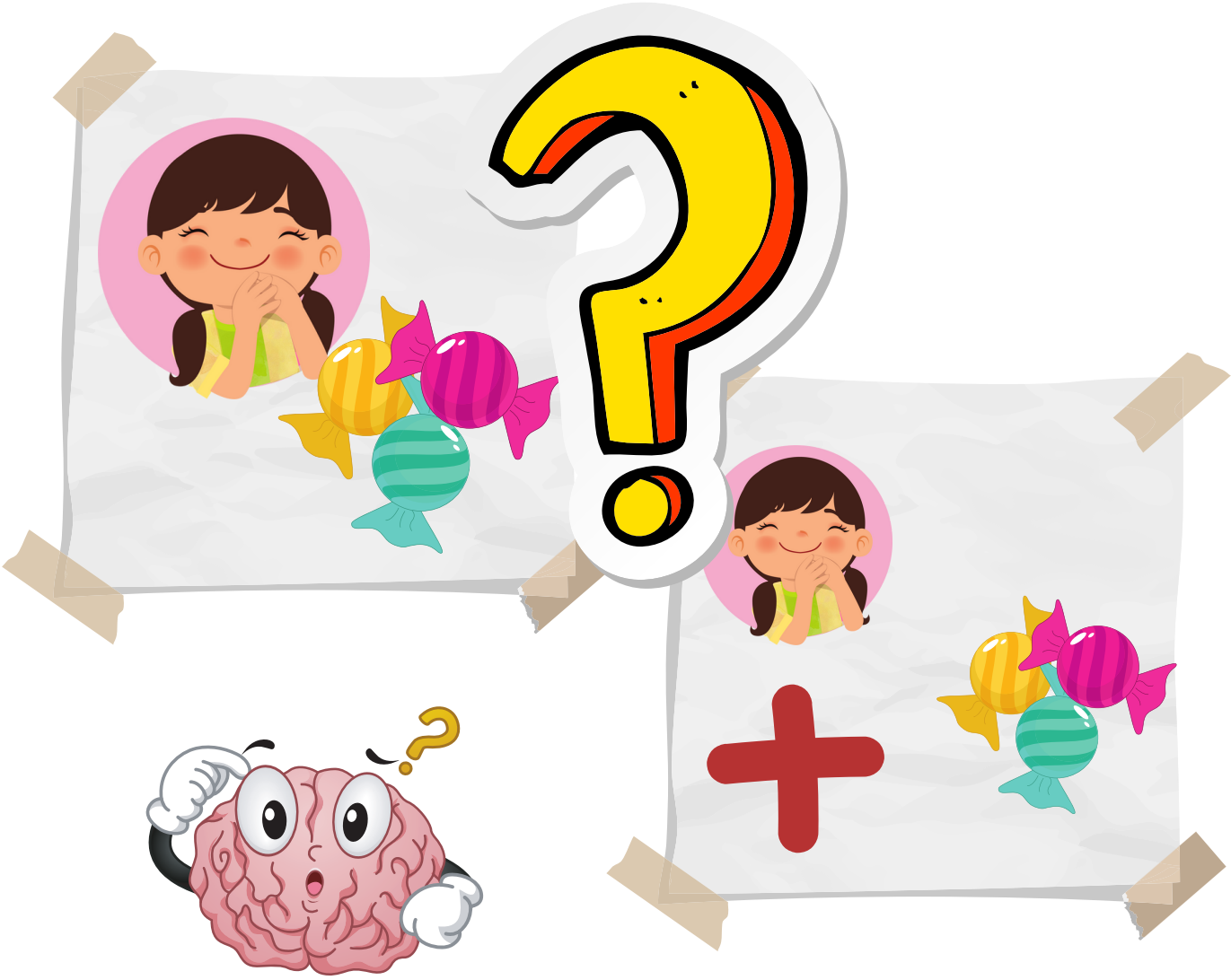

PROBLEMAS VISUALES

1

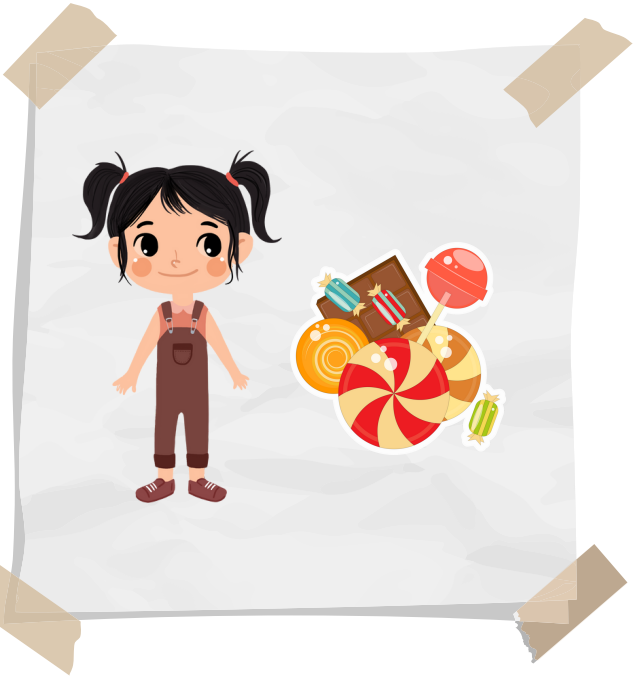

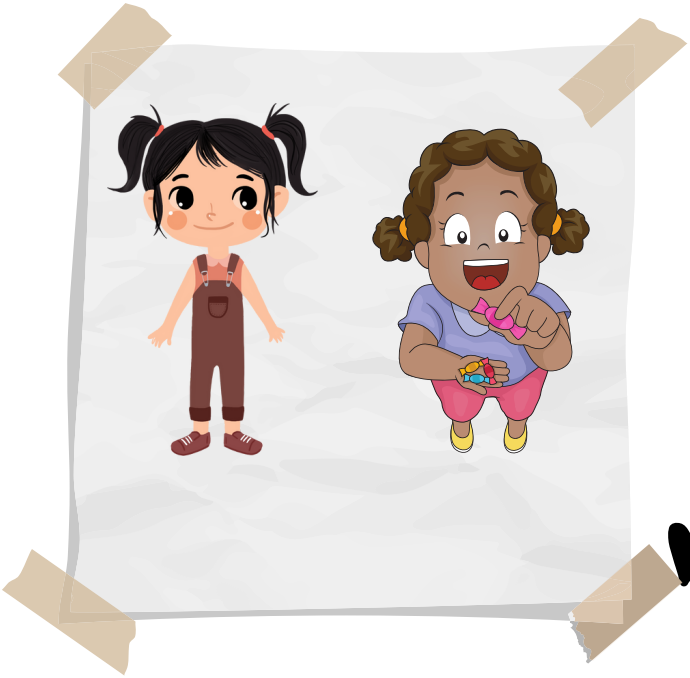

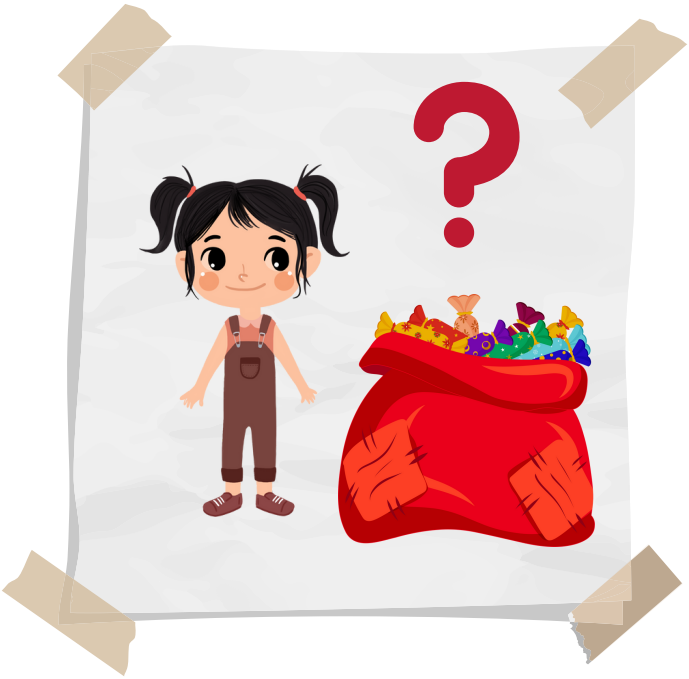

Marta tiene 12 caramelos y su amiga Ana le da 8 más. ¿Cuántos caramelos tiene Marta en total?

PROBLEMAS VISUALES

2

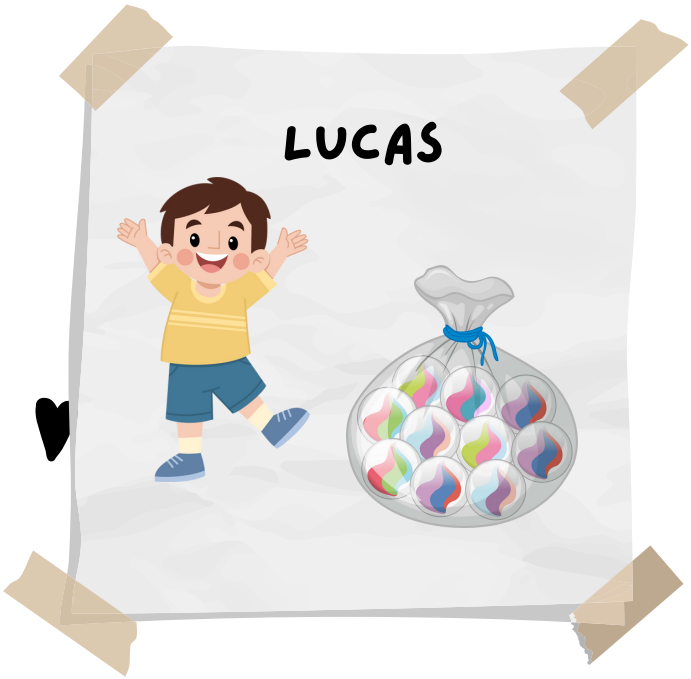

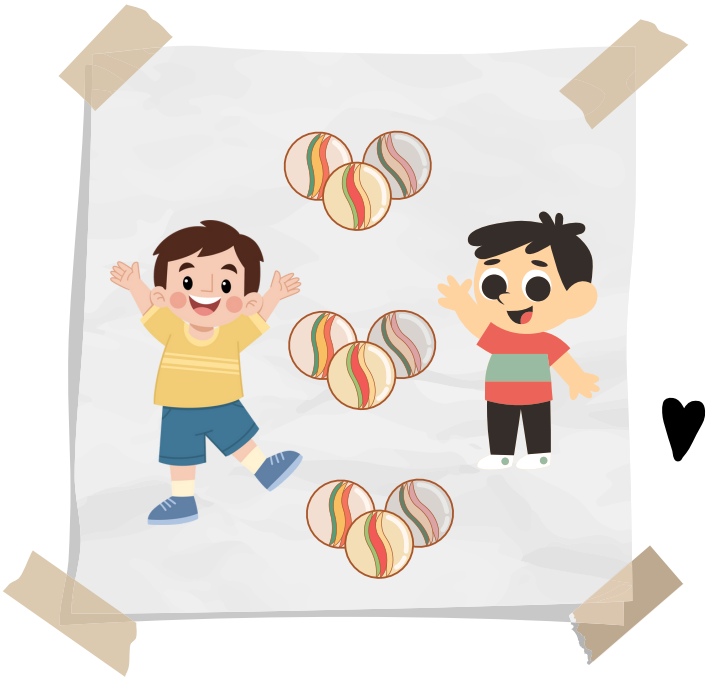

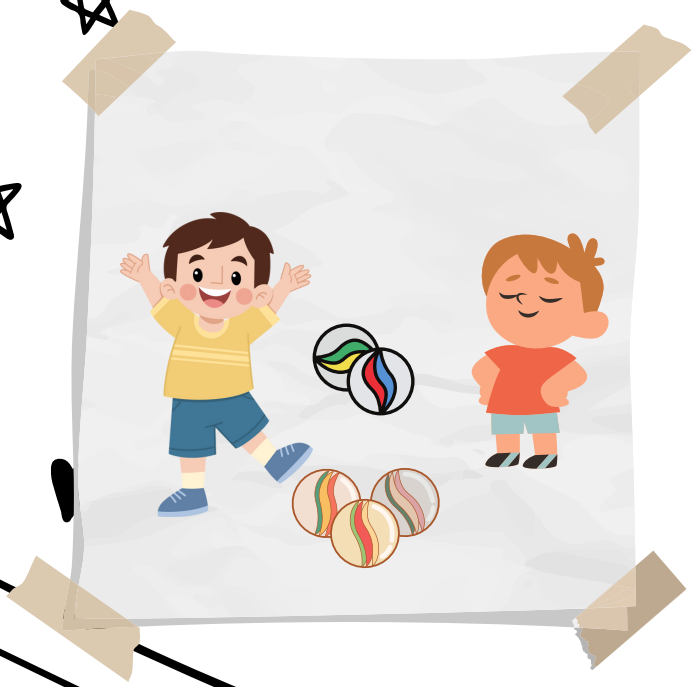

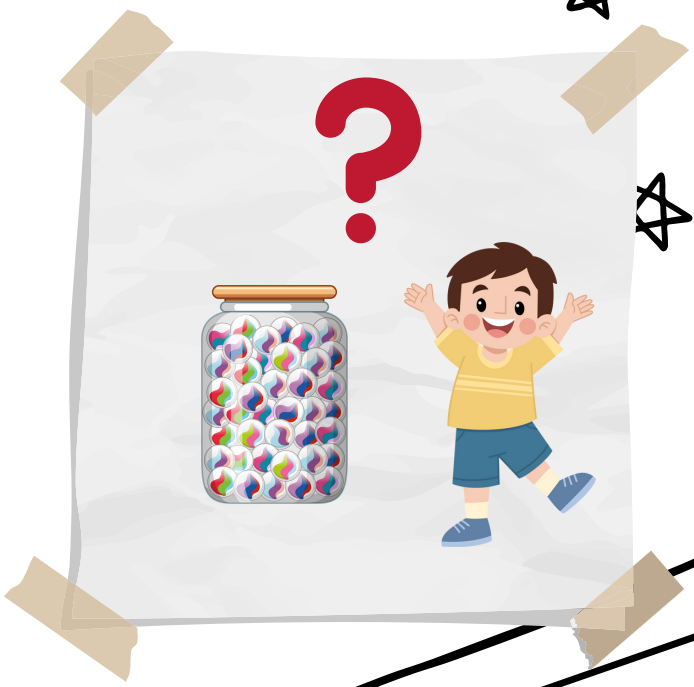

Lucas tenía 20 canicas y su hermano le dio 9 más. Luego, Lucas dio 5 canicas a su amigo. ¿Cuántas canicas tiene Lucas ahora?

PROBLEMAS VISUALES

3 **Si hay 4 cajas, y en cada caja hay 5 lápices, ¿cuántos lápices hay en total?**

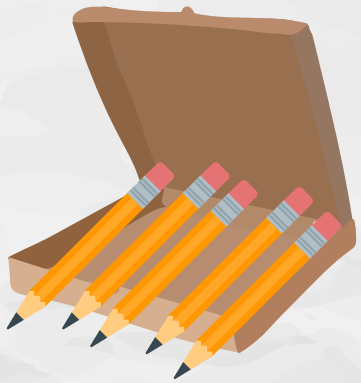

DIBUJA LAS CAJAS CON LOS LÁPICES

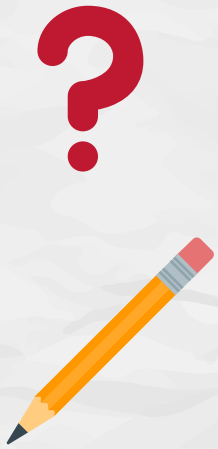

PROBLEMAS VISUALES

4

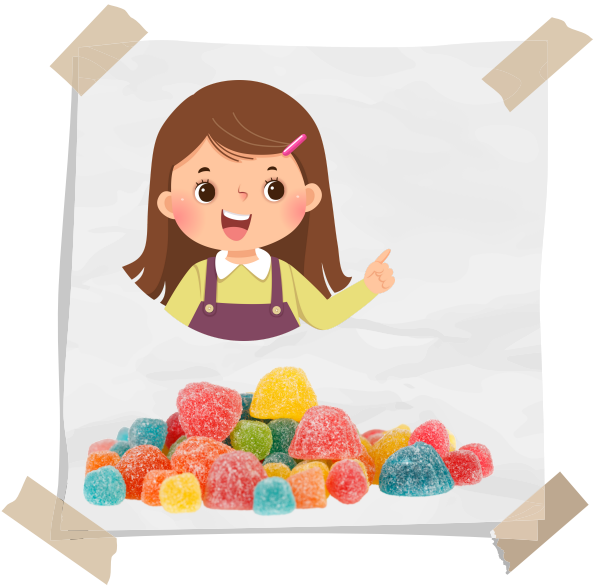

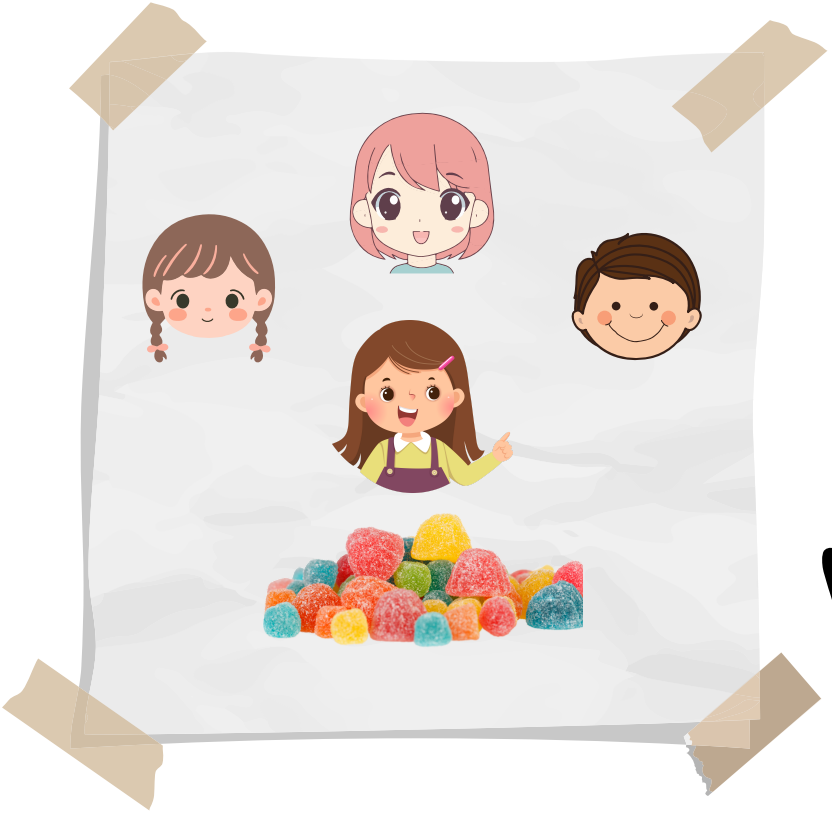

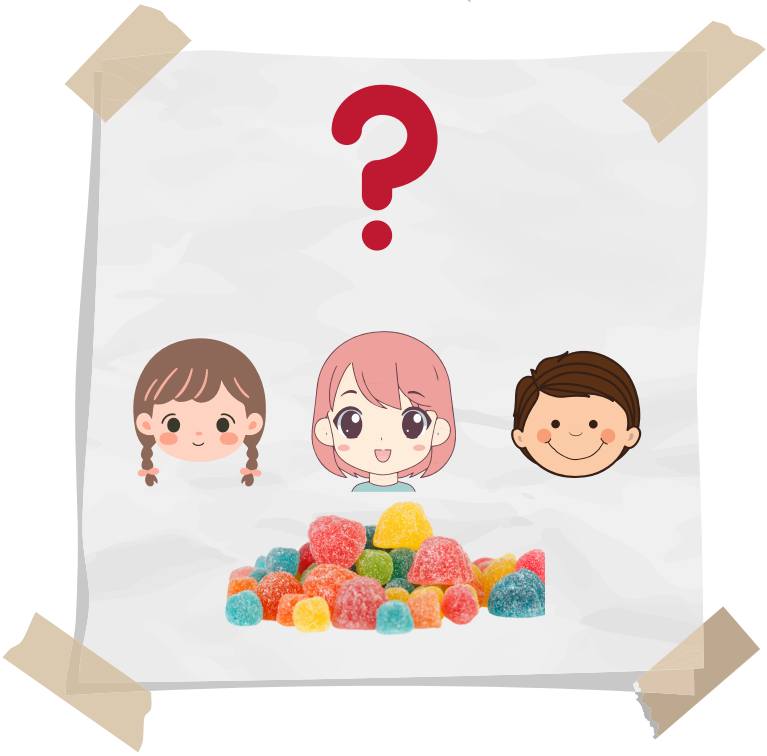

Tienes 15 caramelos y quieres compartirlos igualmente entre 3 amigos. ¿Cuántos caramelos recibirá cada amigo?